TANGRAM

Mi is a Tangram? Egy hét elemből álló összerakós játék, amely Kínából jutott el Európába és Amerikába a XIX. század elején. Számtalan legenda fűződik hozzá. A legelterjedtebb szerint a játék ősi eredetű, és a császári dinasztiák már évezredek óta használják díszítésre, jóslásra, játékra. Ma már a világ egyik legnépszerűbb kirakó játéka. A kalandos eredet azonban, amelyről több forrás is beszámol, valószínűleg csak ügyes reklámfogás.

A feladatokban szereplő alakzatokat Tangram elemeiből kell kirakni. Javasoljuk az elemek elkészítését, akár úgy, hogy az alábbi képet kinyomtatjuk és a vastag vonalak mentén feldaraboljuk, akár egyéb időállóbb anyagból hozzuk létre saját játékunkat.

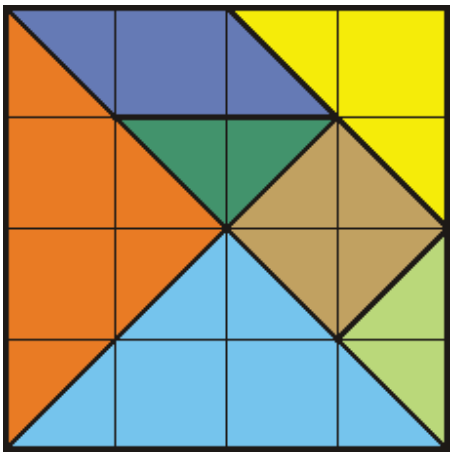

Ha feltesszük, hogy a darabokból kirakható alapnégyzet átlója egység hosszúságú, akkor az alkotó elemek méretei a következők:

Két nagy egyenlő szárú, derékszögű háromszög – az ábrán narancssárga és ciánkék – melynek befogói $\sqrt{2}/2$, átfogója pedig 1 hosszúságú.

Egy közepes egyenlő szárú, derékszögű háromszög – sárga – melynek befogói $1/2$, átfogója $\sqrt{2}/2$ hosszúságú.

Két kis egyenlő szárú, derékszögű háromszög – világoszöld és sötétzöld– melynek befogói $\sqrt{2}/4$, átfogója $1/2$ hosszúságú.

A barna négyzet oldalhossza: $\sqrt{2}/4$.

A sötétkék parallelogramma hosszabbik oldalai $\sqrt{2}/4$, rövidebb oldala $1/2$ hosszúságúak (szögei 45° és 135°).

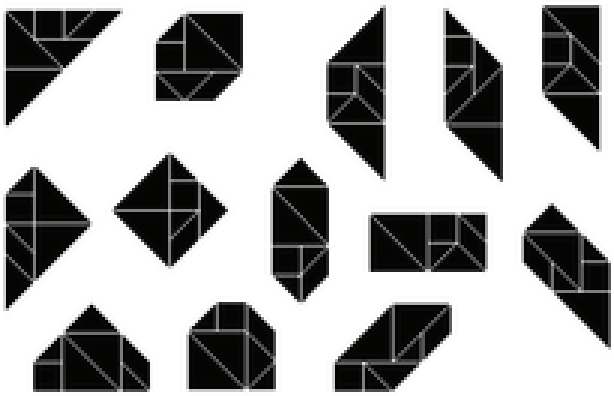

Fu Traing Wang és Chuan-chin Hsiung 1942-ben bizonyította, hogy tizenhárom különböző konvex alakzat készíthető az összes elem felhasználásával. Ezek az alábbiak:

A Tangramból kirakhatók például hiányos négyzetek:

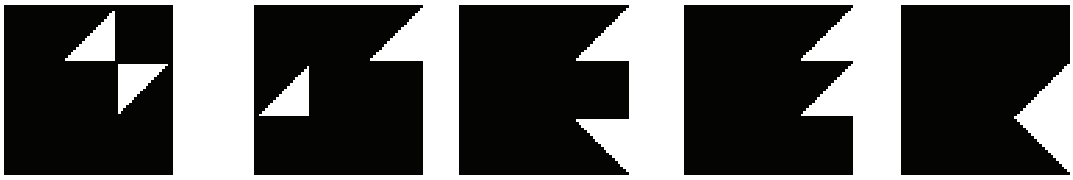

Emberfigurák:

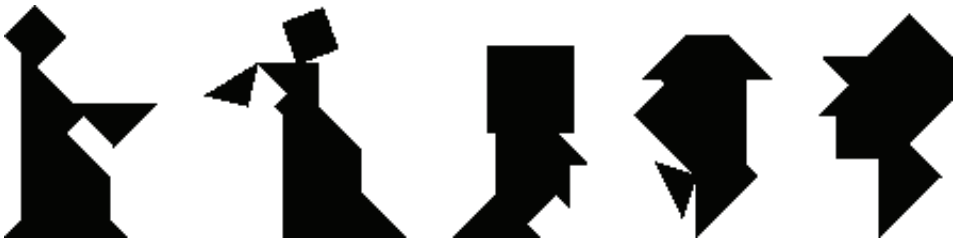

Különböző állatfigurák:

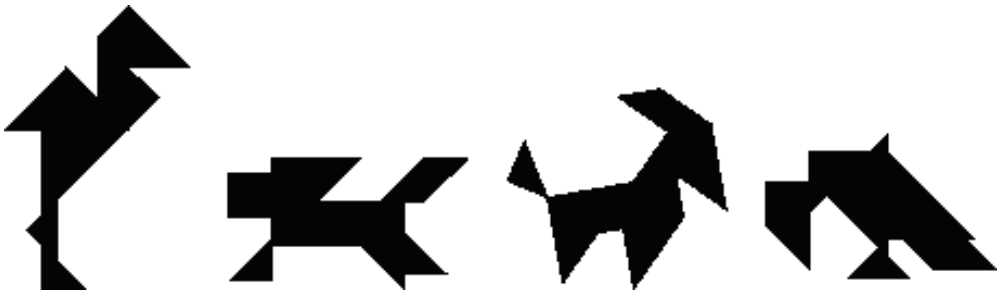

Javasoljuk az olvasónak, hogy próbálja meg kirakni a fenti alakzatokat, és ha kedvet kapott a játékhoz, gondolkodjon a mellékelt példatár feladványainak megoldásán is.

1.

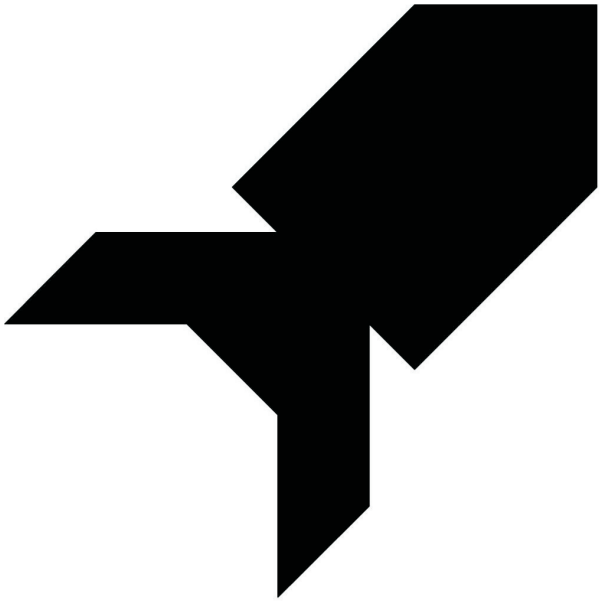

2.*

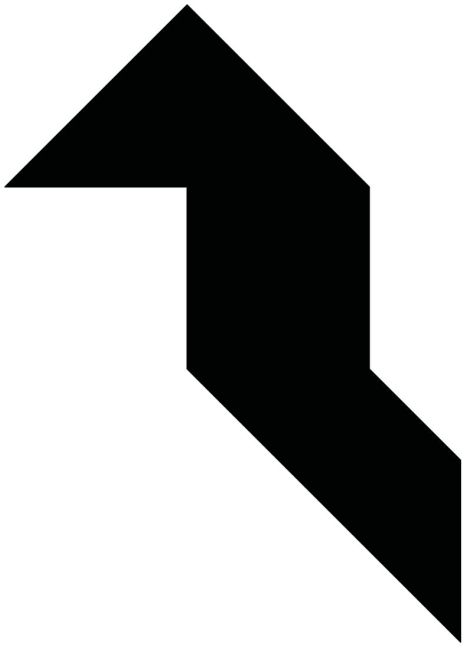

3.

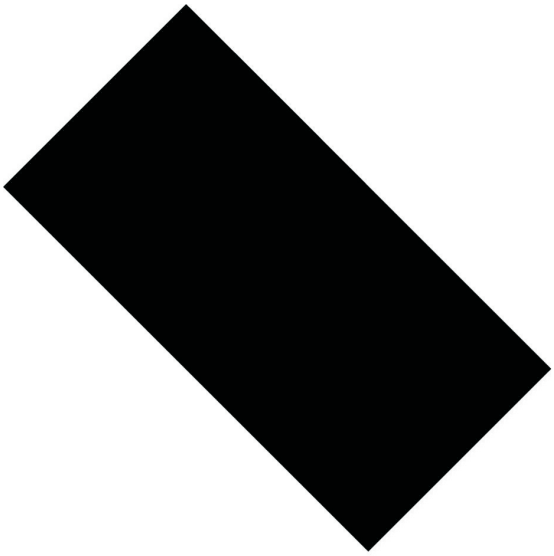

4.*

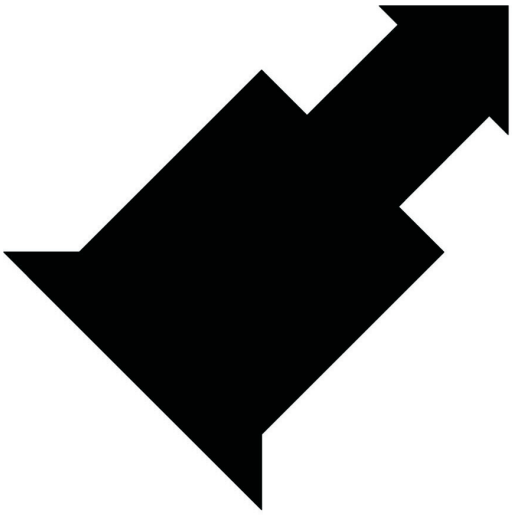

Hogyan építhetők fel a fönti ábrák a tangram játék elemeiből?

*a csillaggal jelölt ábrákhoz nem kell a készlet összes darabját felhasználni

1.

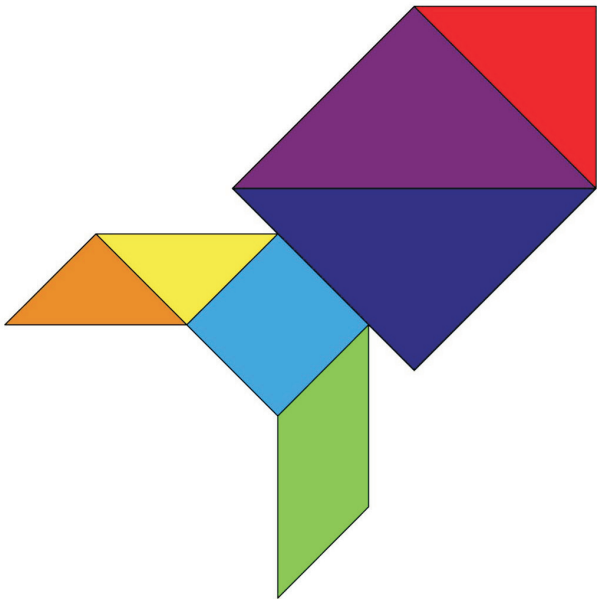

2.*

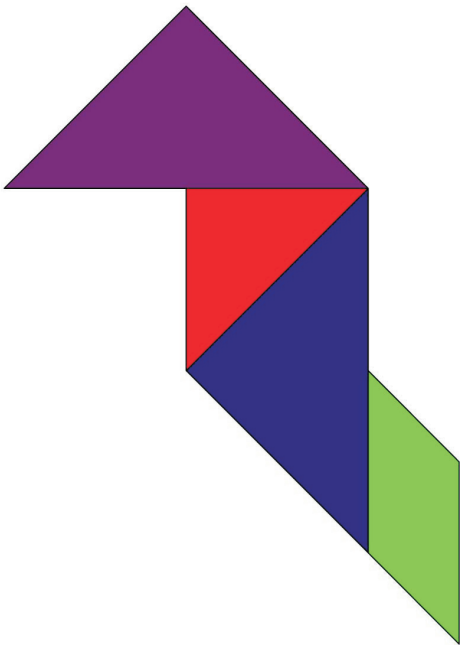

3.

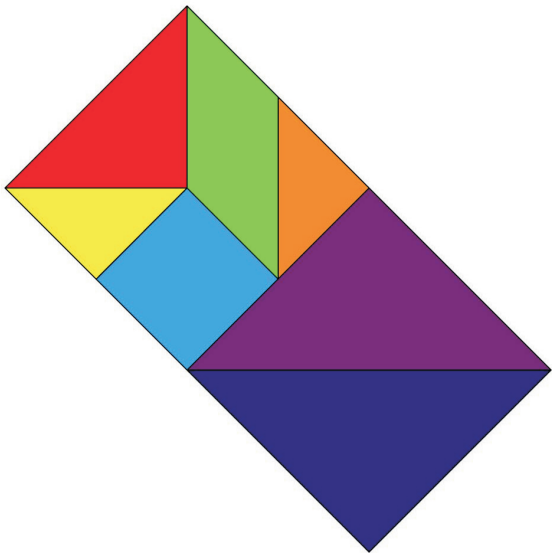

4.*

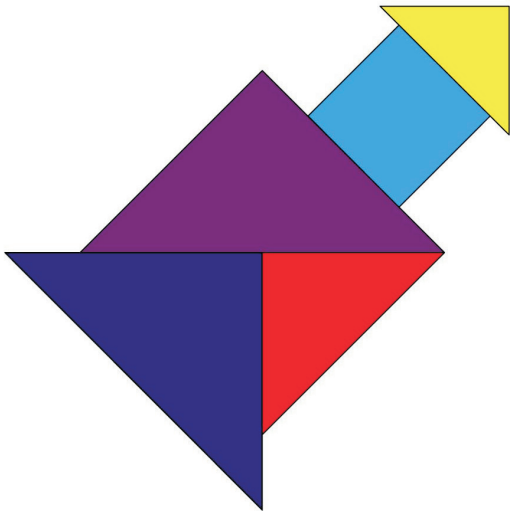

Megoldás

5.

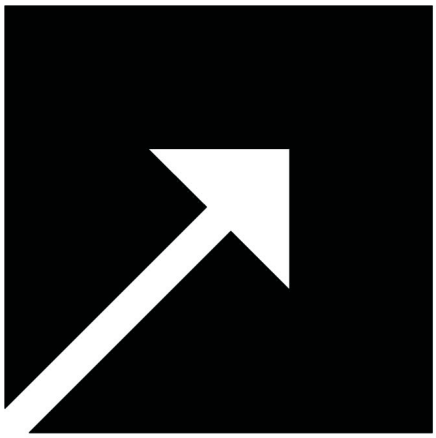

6.*

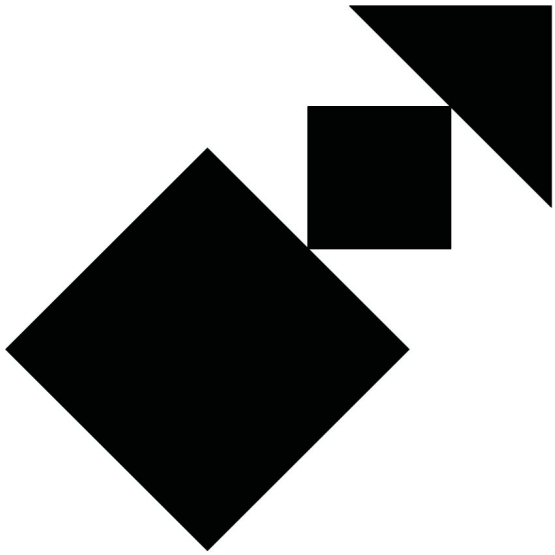

7.

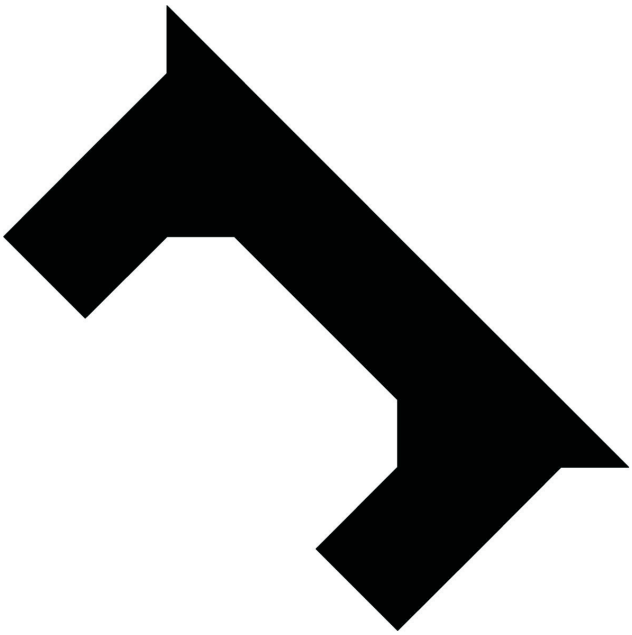

8.

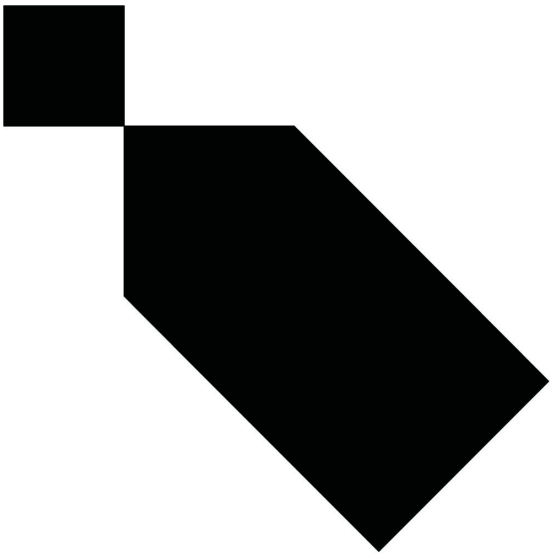

Hogyan építhetők fel a fönti ábrák a tangram játék elemeiből?

*a csillaggal jelölt ábrákhoz nem kell a készlet összes darabját felhasználni

5.

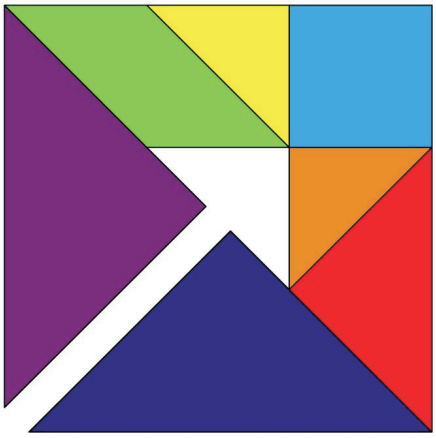

6.*

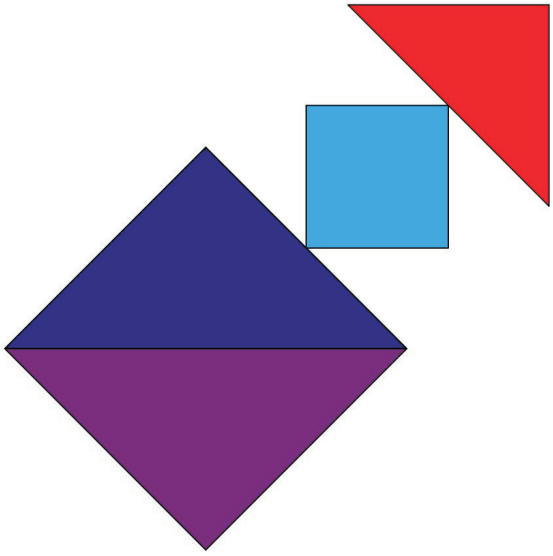

7.

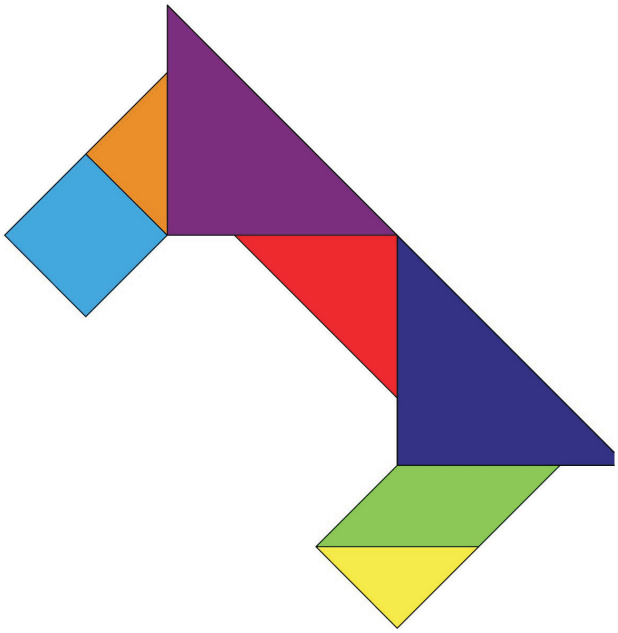

8.

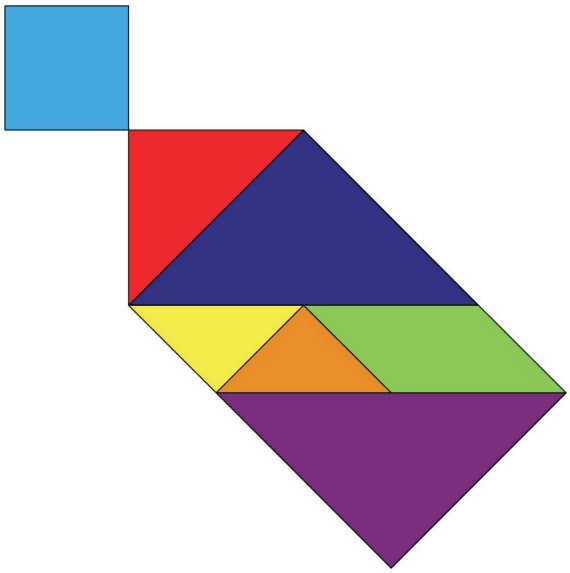

Megoldás

9.

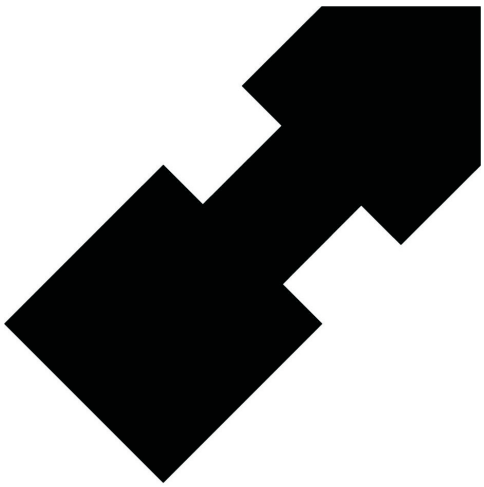

10.

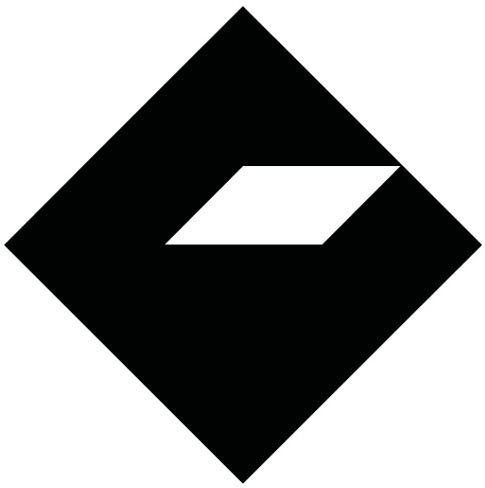

11.*

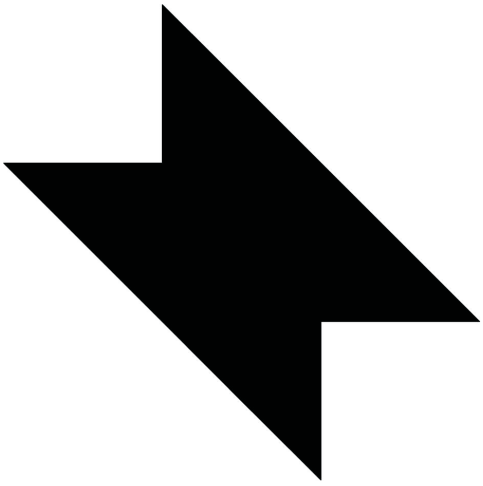

12.*

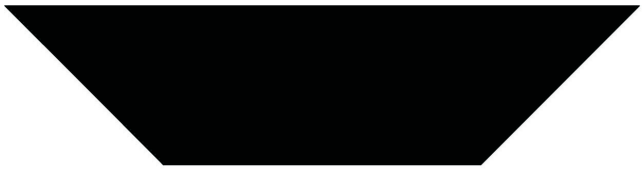

Hogyan építhetők fel a fönti ábrák a tangram játék elemeiből?

*a csillaggal jelölt ábrákhoz nem kell a készlet összes darabját felhasználni

9.

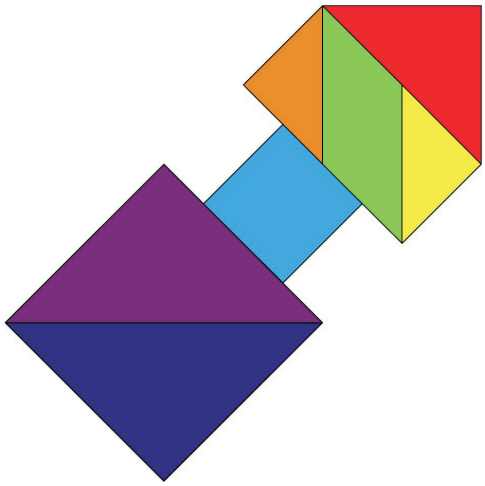

10.

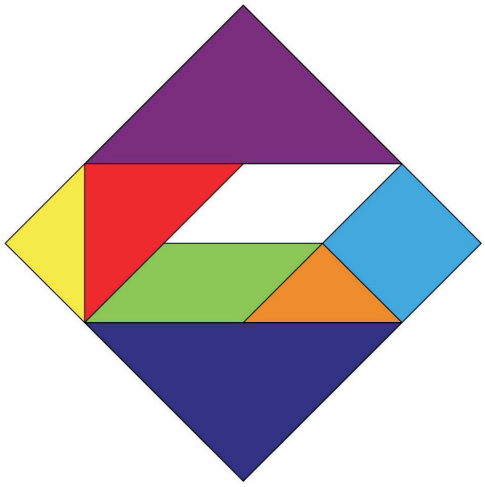

11.*

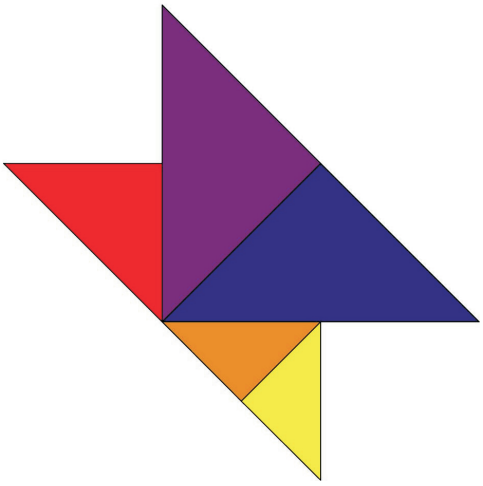

12.*

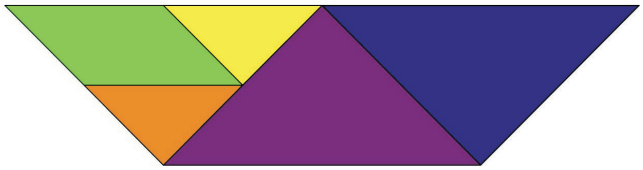

Megoldás

13.*

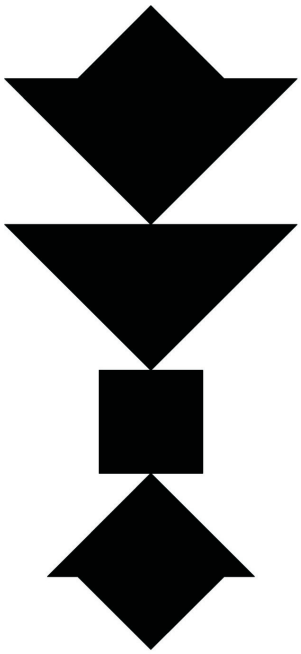

14.*

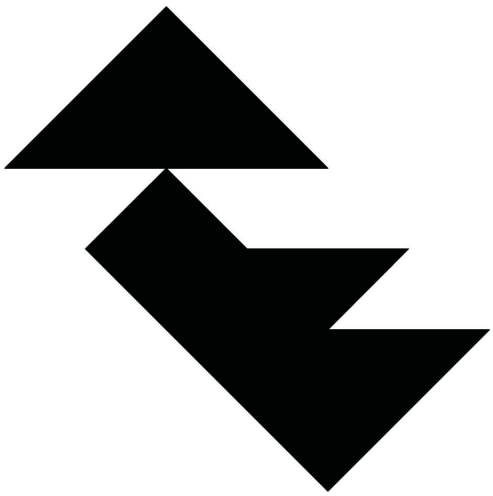

15.*

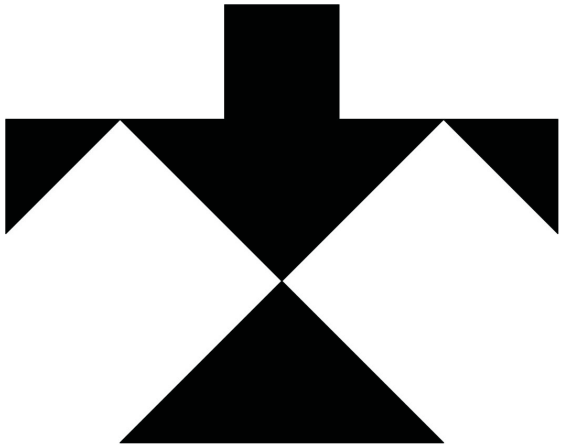

16.*

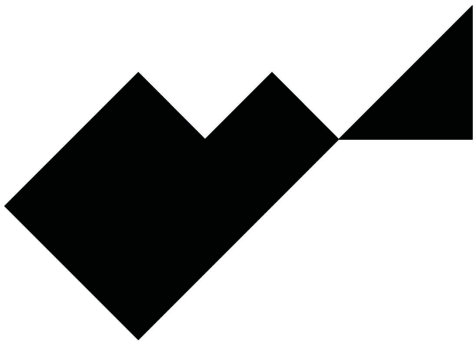

Hogyan építhetők fel a fönti ábrák a tangram játék elemeiből?

*a csillaggal jelölt ábrákhoz nem kell a készlet összes darabját felhasználni

13.*

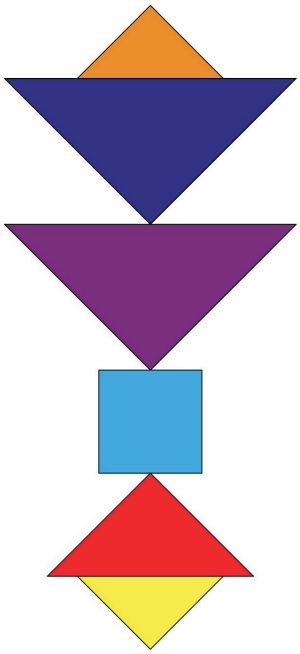

14.*

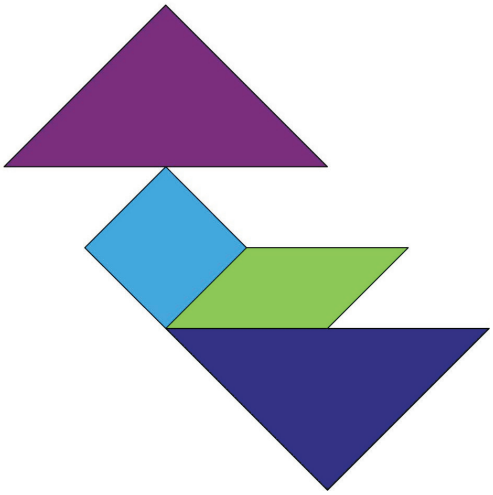

15.*

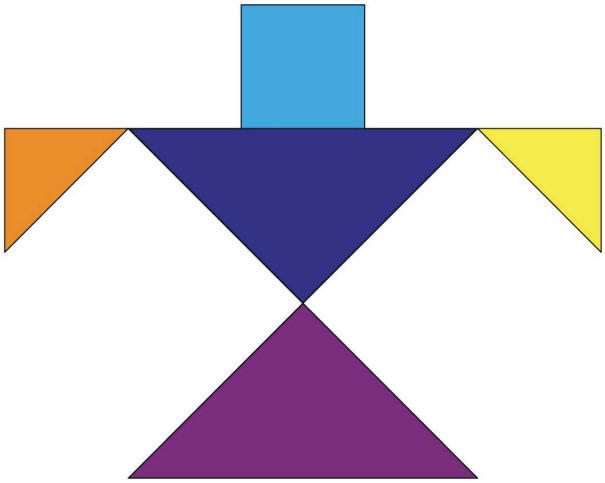

16.*

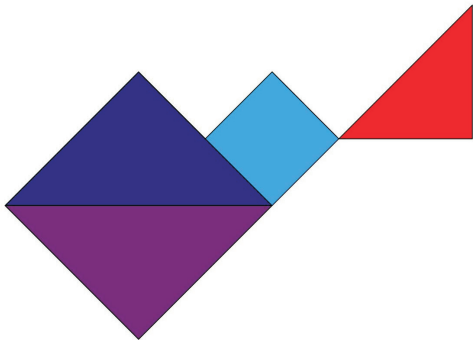

Megoldás

17.*

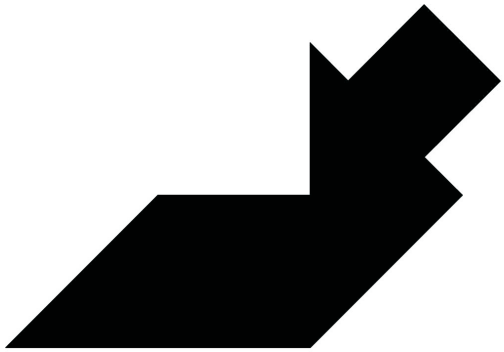

18.*

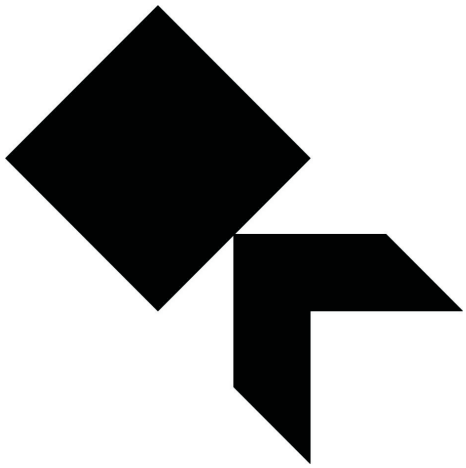

19.

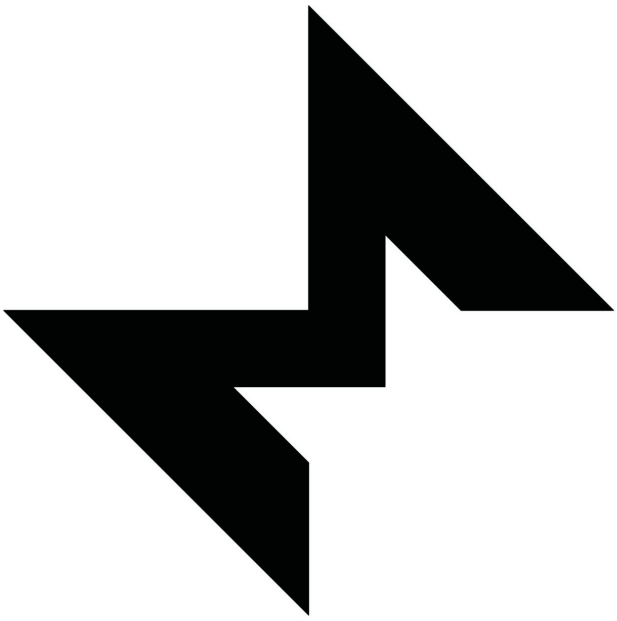

20.*

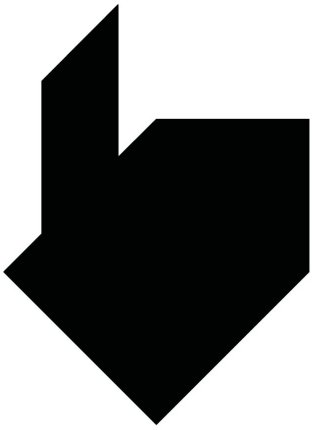

Hogyan építhetők fel a fönti ábrák a tangram játék elemeiből?

*a csillaggal jelölt ábrákhoz nem kell a készlet összes darabját felhasználni

17.*

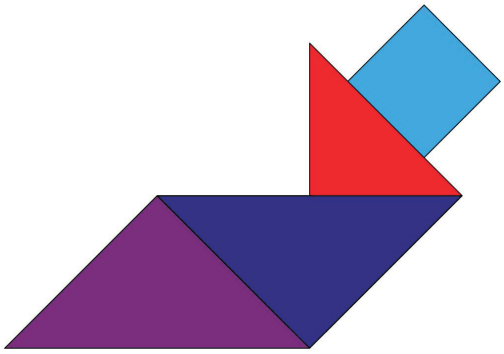

18.*

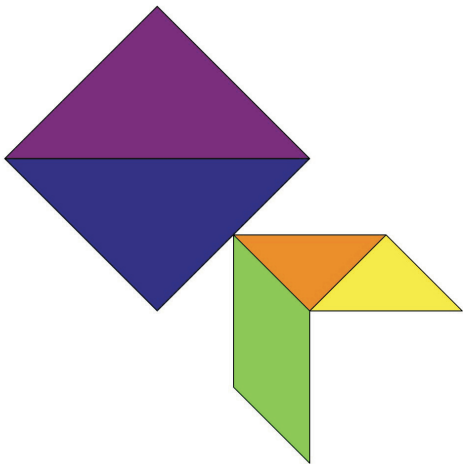

19.

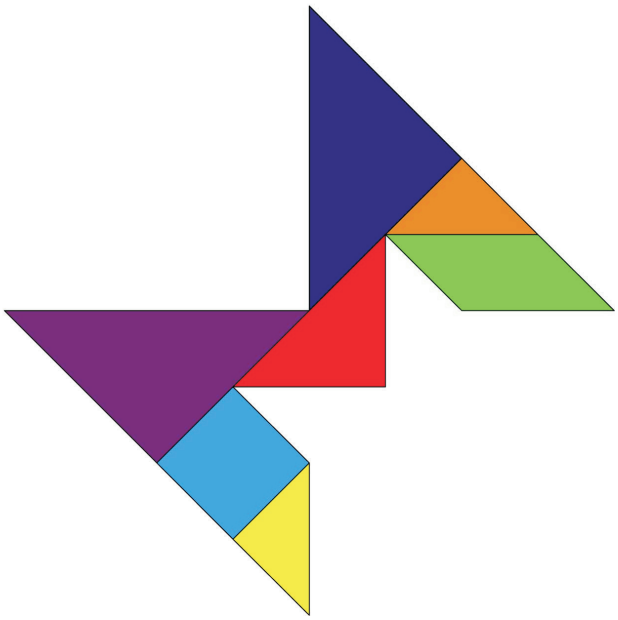

20.*

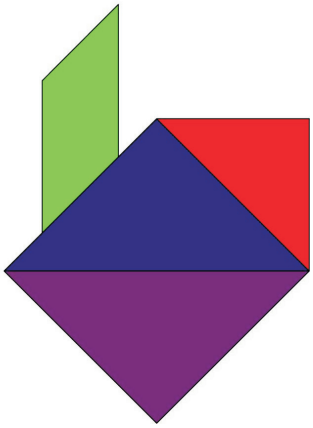

Megoldás

21.*

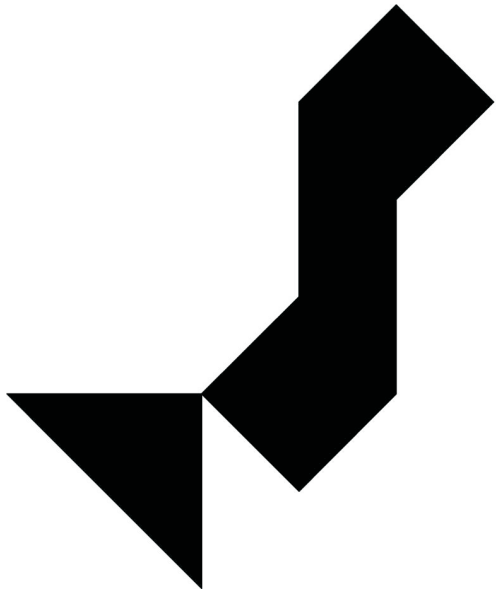

22.*

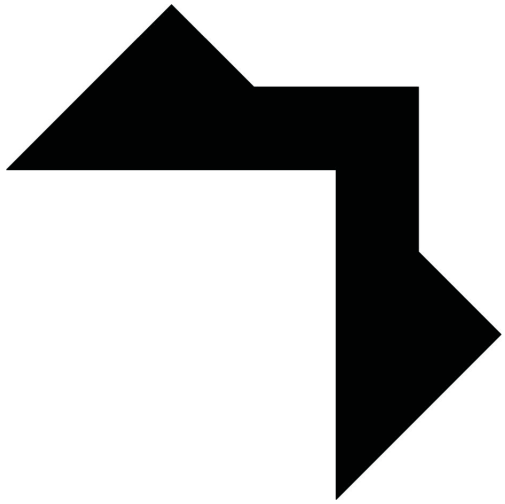

23.

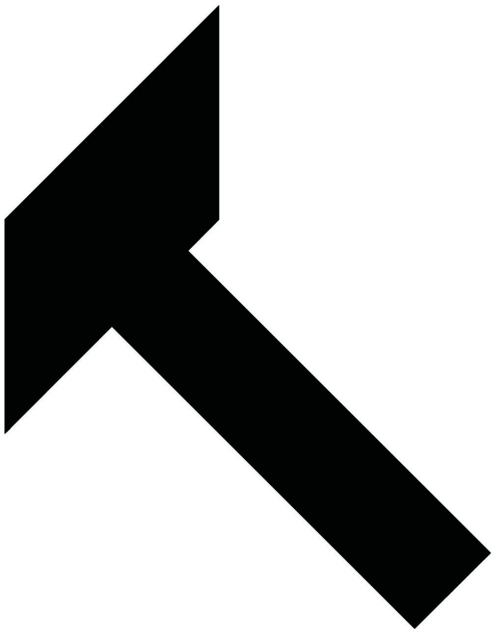

24.*

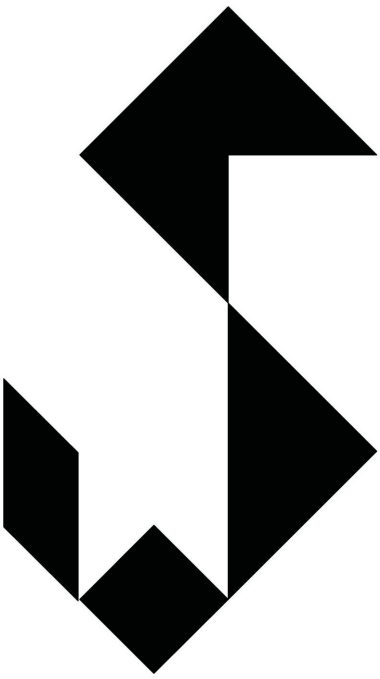

Hogyan építhetők fel a fönti ábrák a tangram játék elemeiből?

*a csillaggal jelölt ábrákhoz nem kell a készlet összes darabját felhasználni

21.*

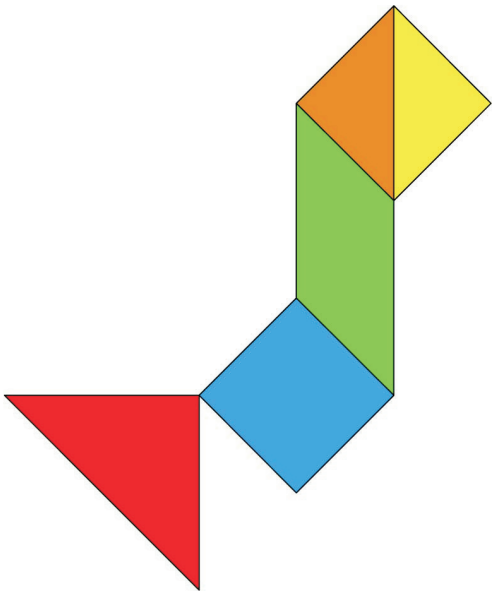

22.*

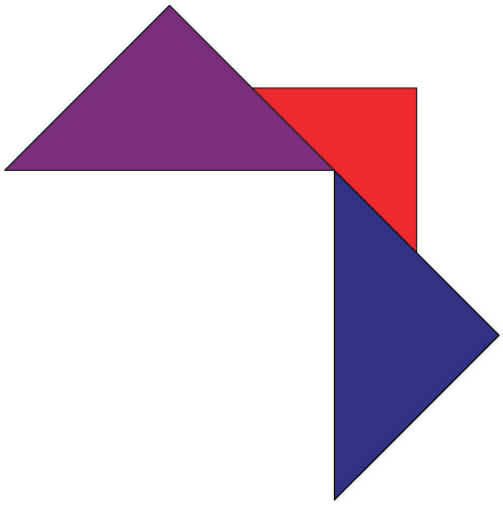

23.

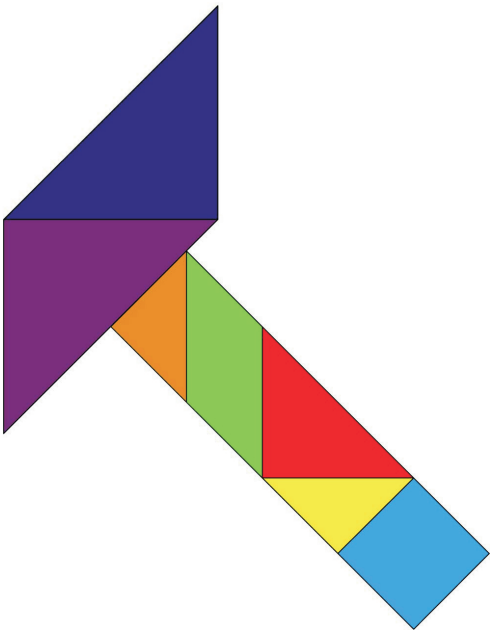

24.*

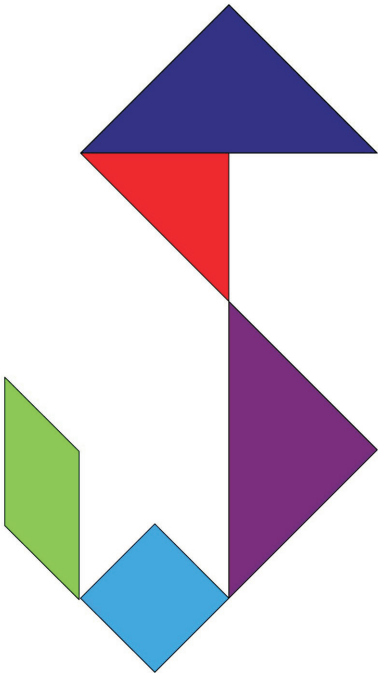

Megoldás

25.*

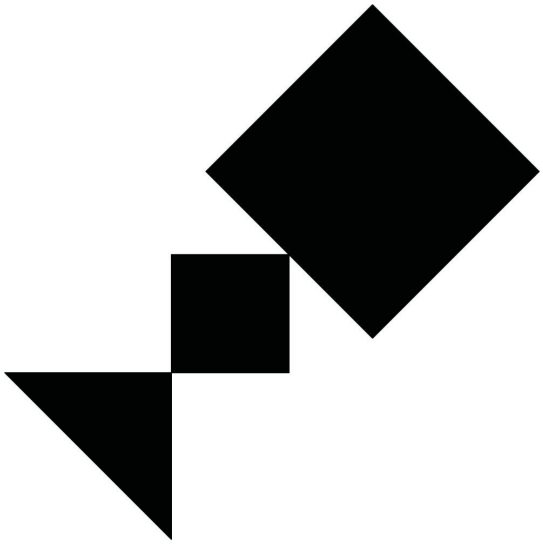

26.*

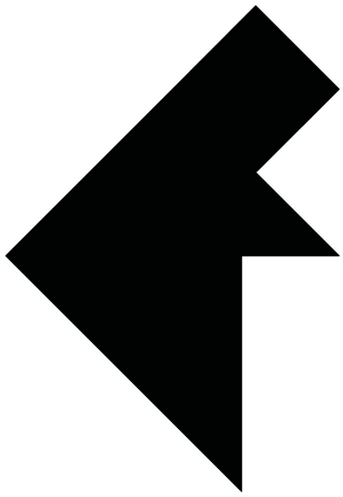

27.*

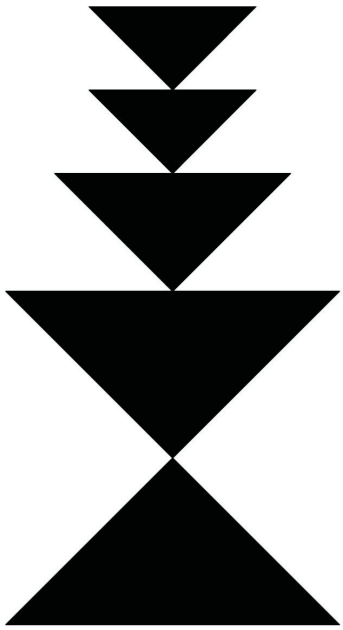

28.

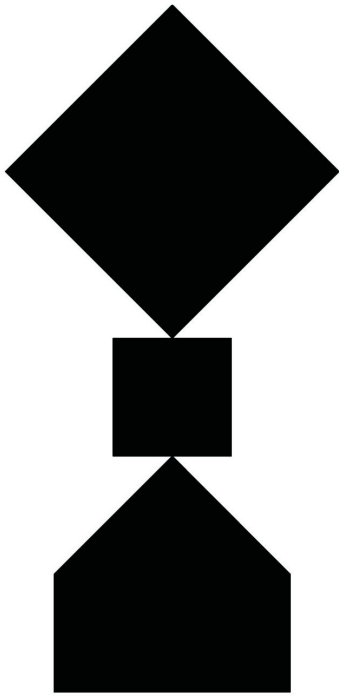

Hogyan építhetők fel a fönti ábrák a tangram játék elemeiből?

*a csillaggal jelölt ábrákhoz nem kell a készlet összes darabját felhasználni

25.*

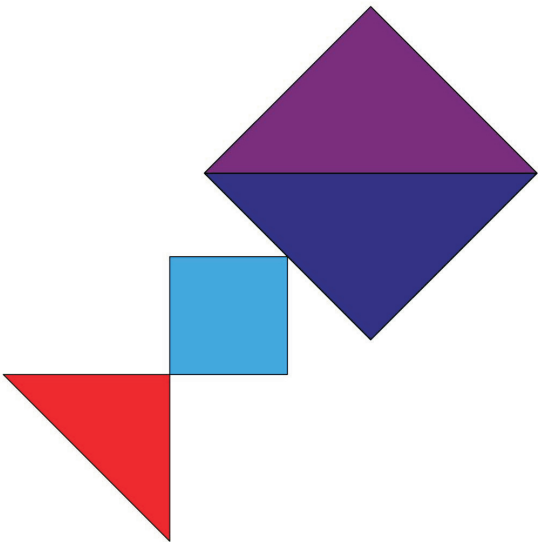

26.*

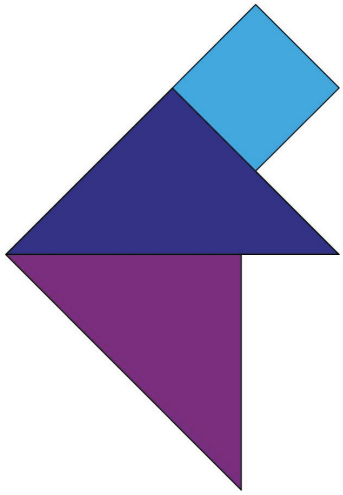

27.*

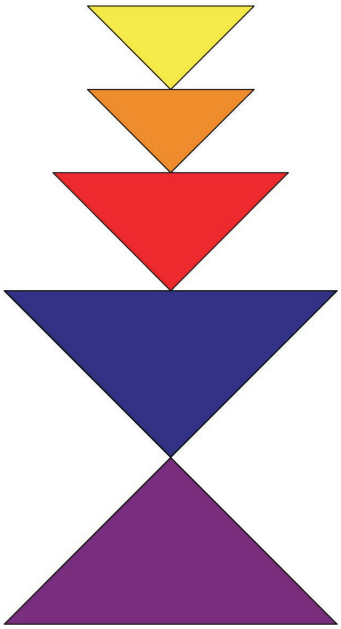

28.

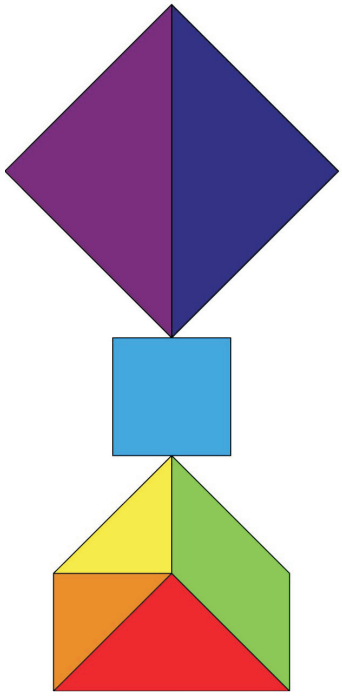

Megoldás

29.

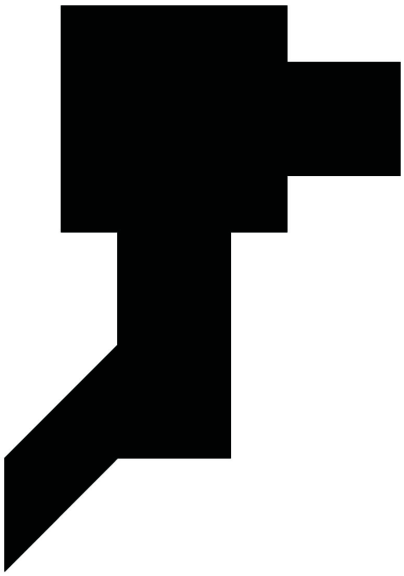

30.

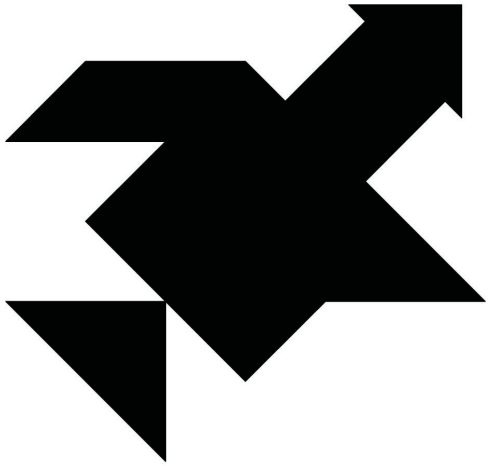

31.*

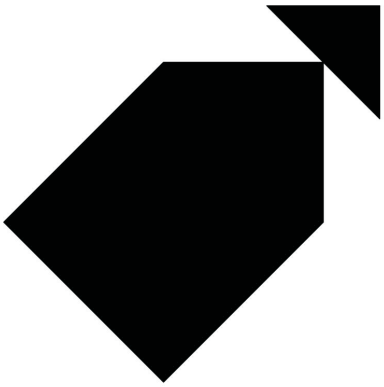

32.

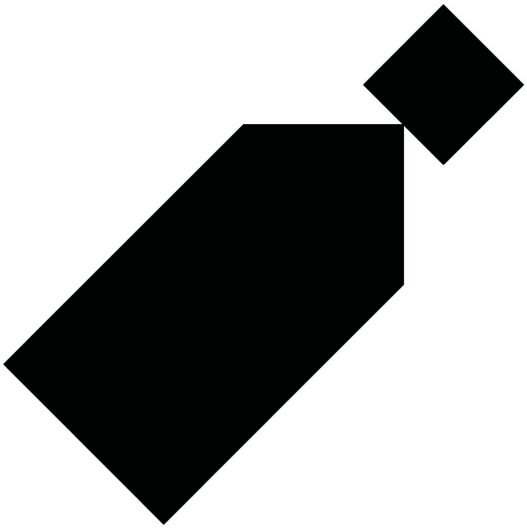

Hogyan építhetők fel a fönti ábrák a tangram játék elemeiből?

*a csillaggal jelölt ábrákhoz nem kell a készlet összes darabját felhasználni

29.

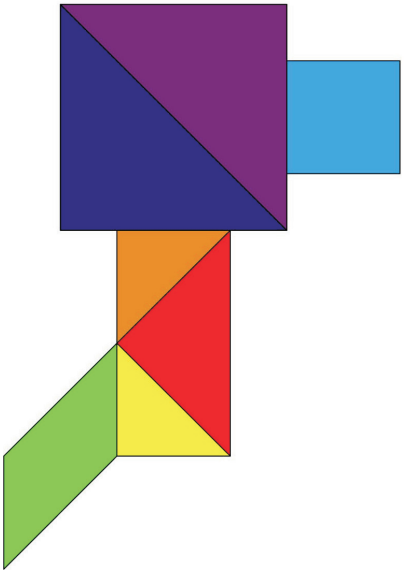

30.

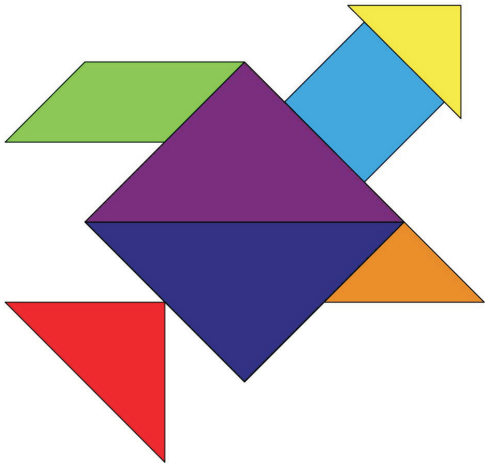

31.*

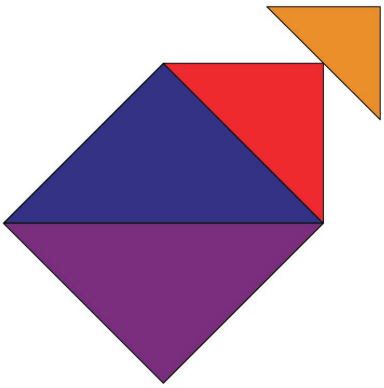

32.

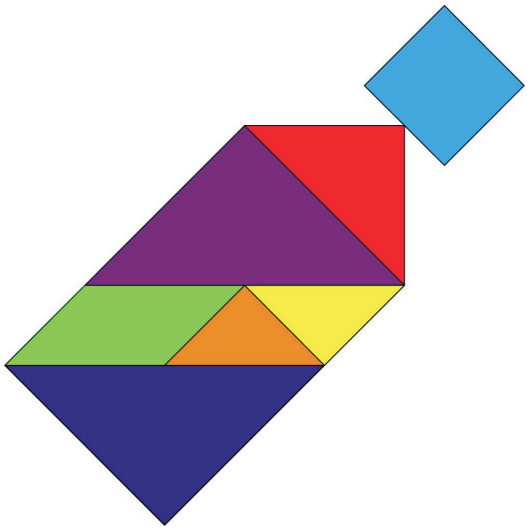

Megoldás

33.

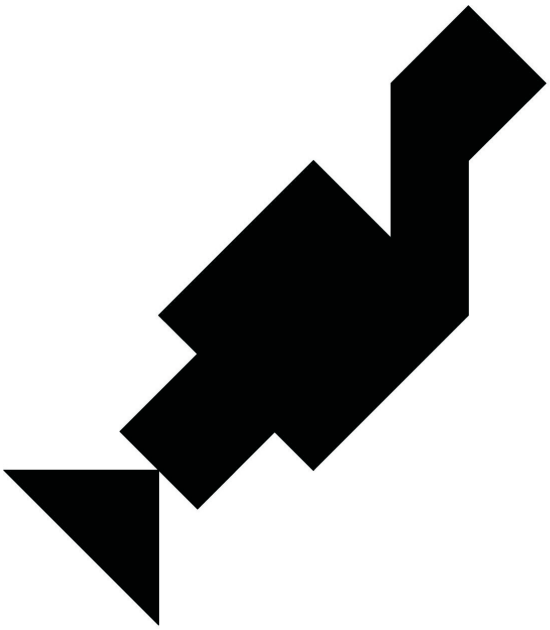

34.

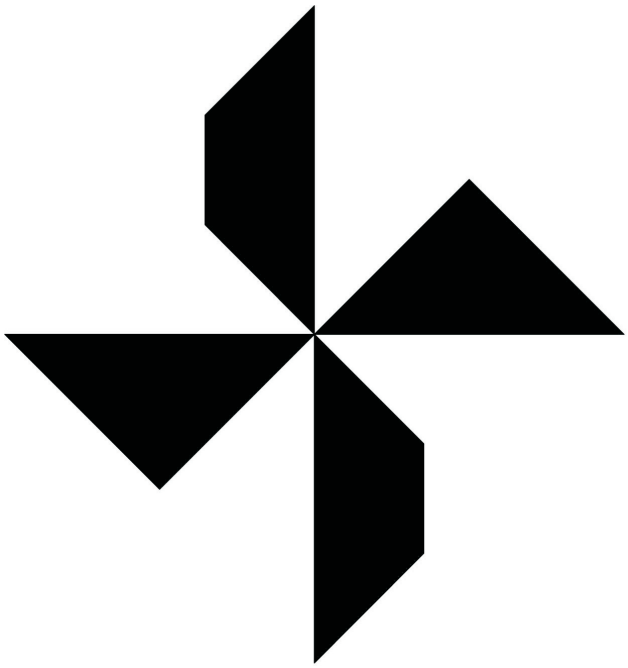

35.

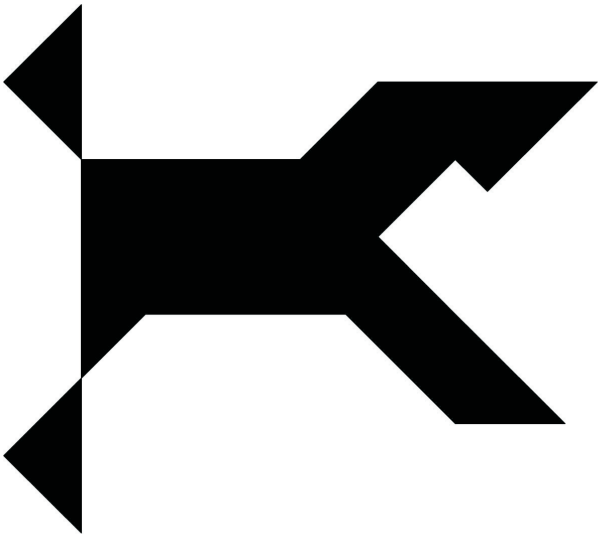

36.

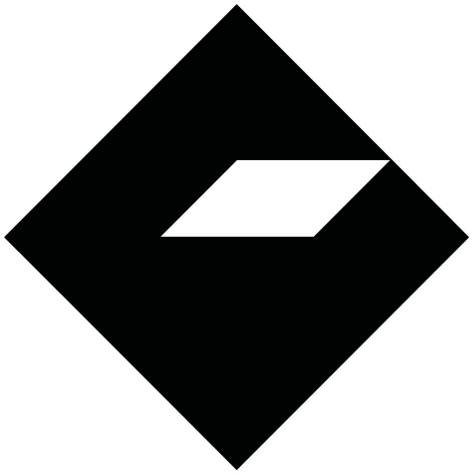

Hogyan építhetők fel a fönti ábrák a tangram játék elemeiből?

*a csillaggal jelölt ábrákhoz nem kell a készlet összes darabját felhasználni

33.

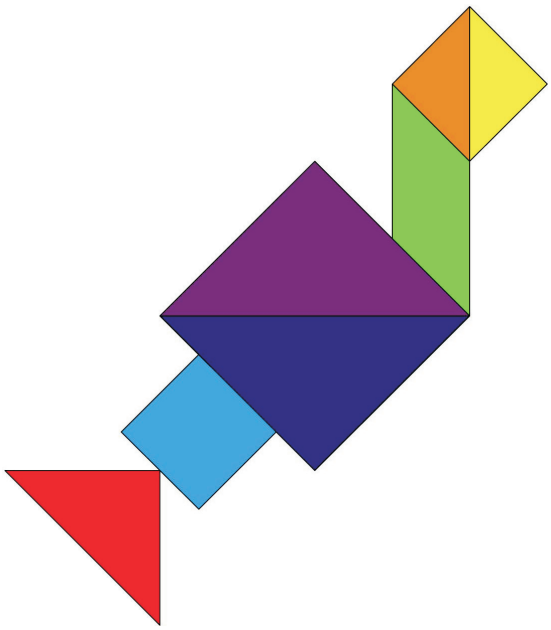

34.

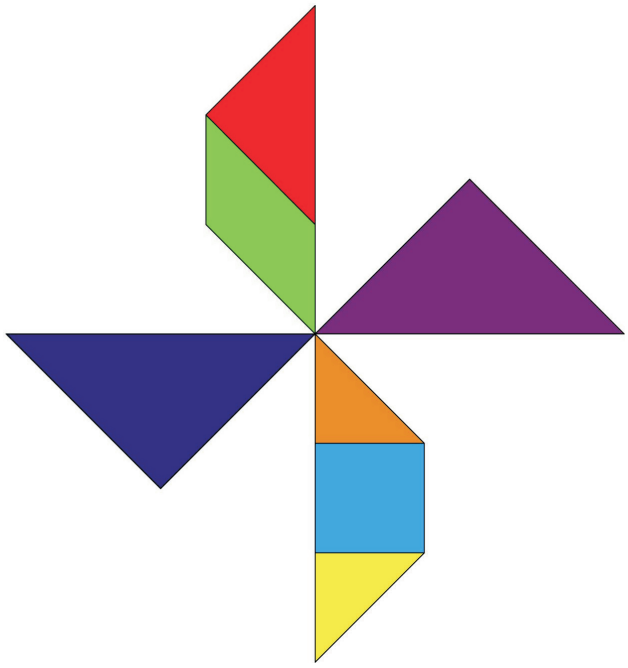

35.

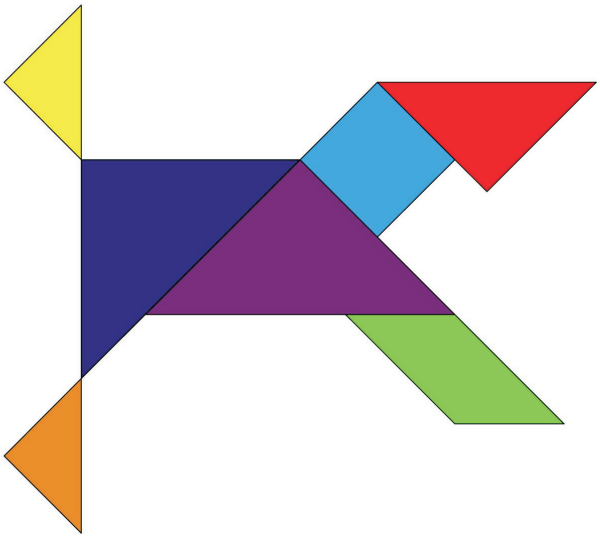

36.

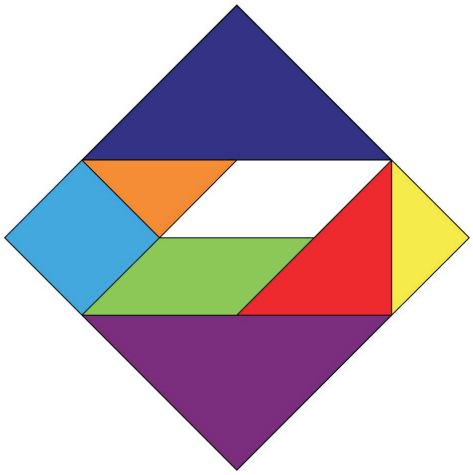

Megoldás

37.

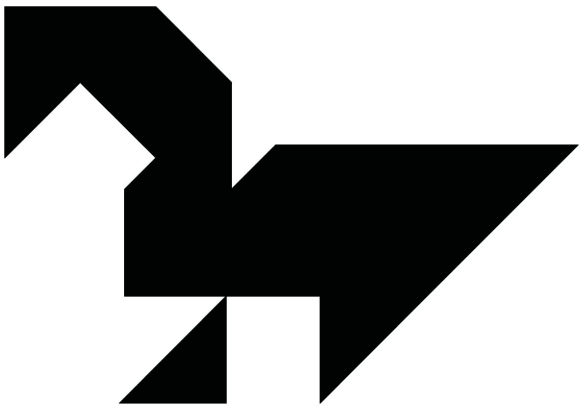

38.

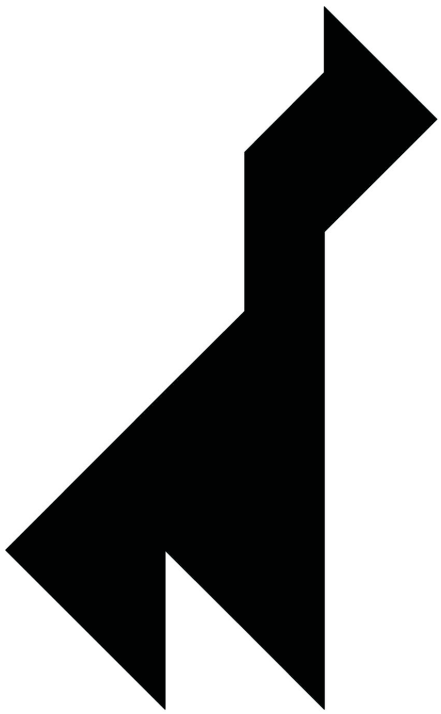

39.

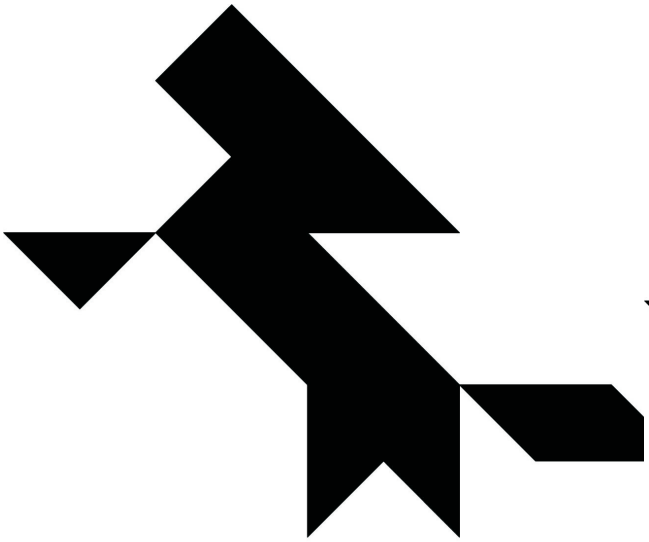

40.

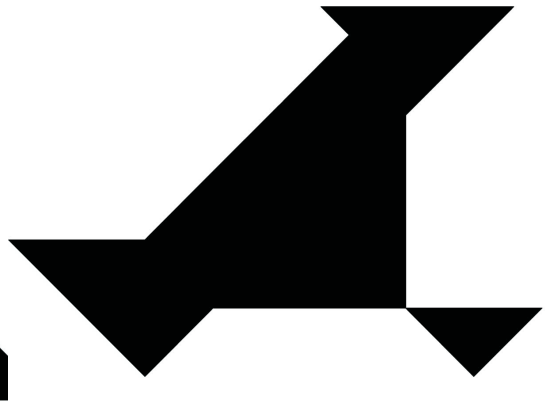

Hogyan építhetők fel a fönti ábrák a tangram játék elemeiből?

*a csillaggal jelölt ábrákhoz nem kell a készlet összes darabját felhasználni

37.

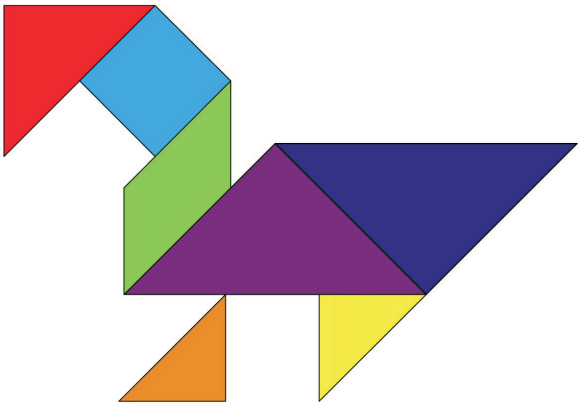

38.

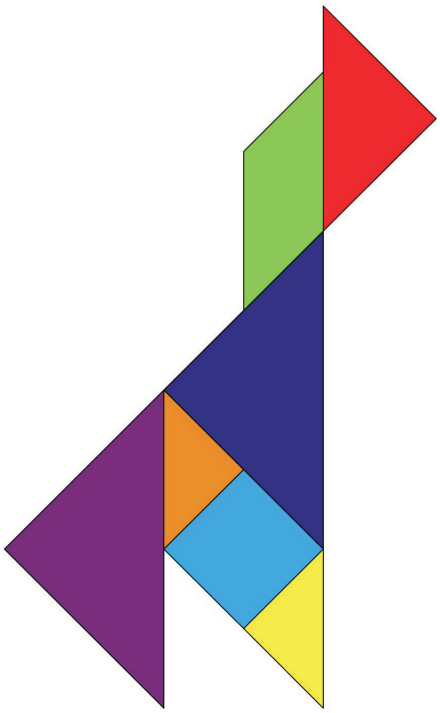

39.

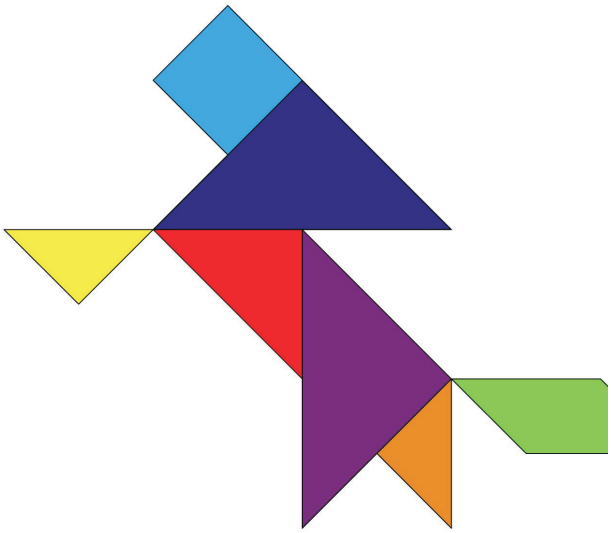

40.

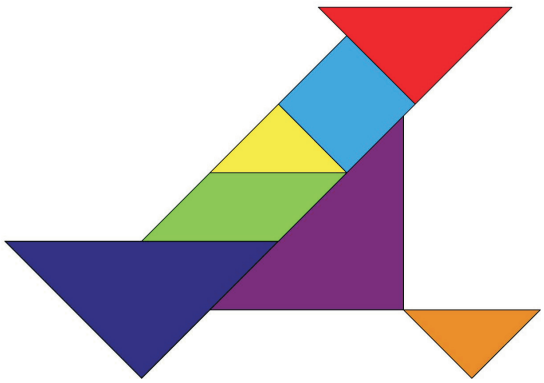

Megoldás

41.

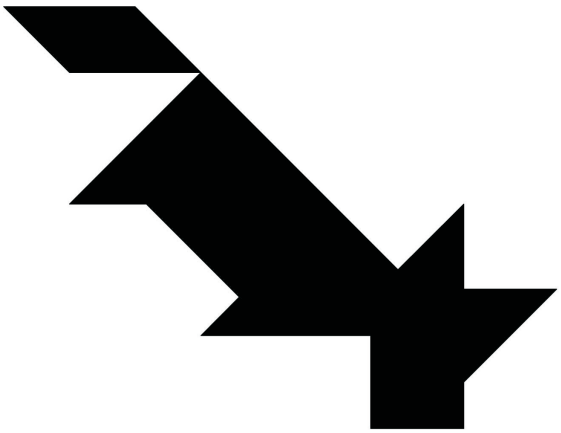

42.

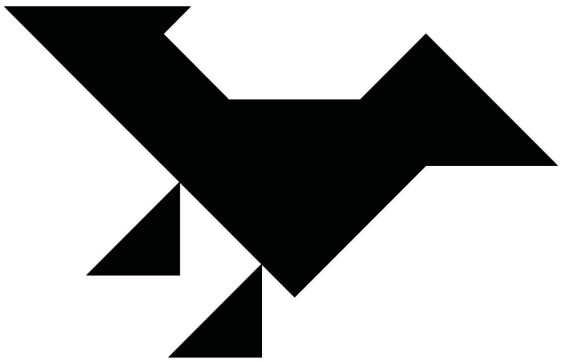

43.

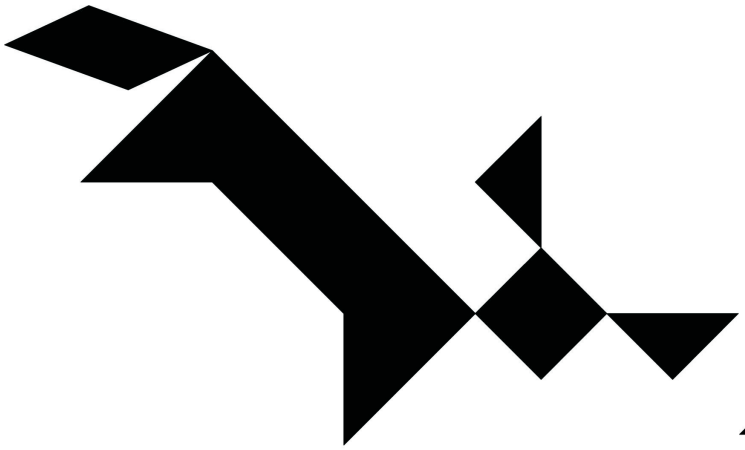

44.

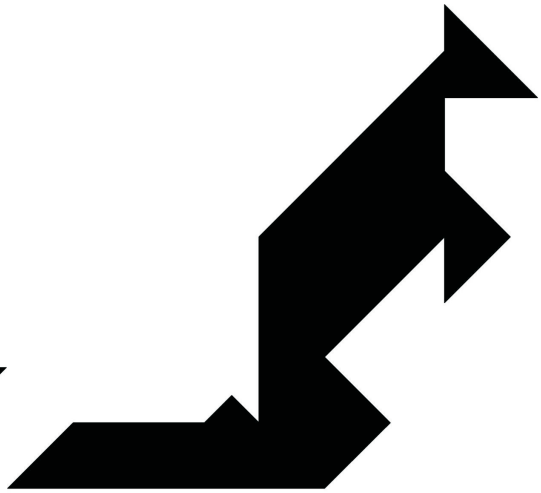

Hogyan építhetők fel a fönti ábrák a tangram játék elemeiből?

*a csillaggal jelölt ábrákhoz nem kell a készlet összes darabját felhasználni

41.

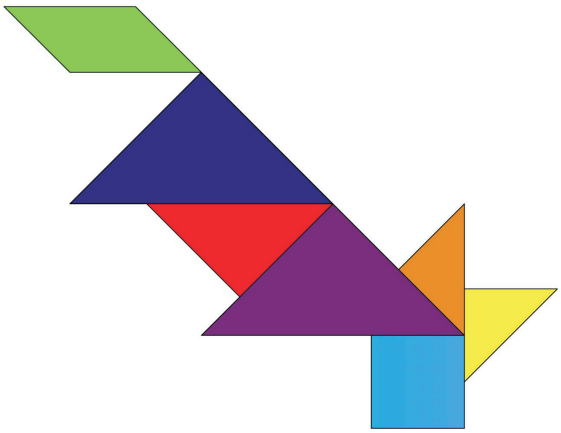

42.

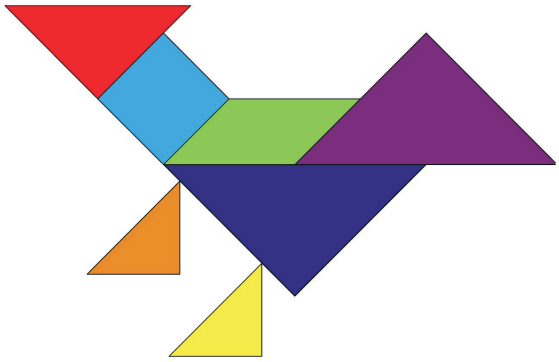

43.

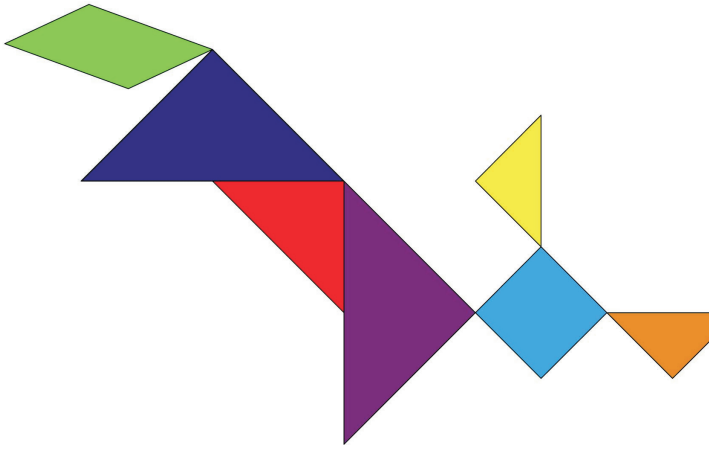

44.

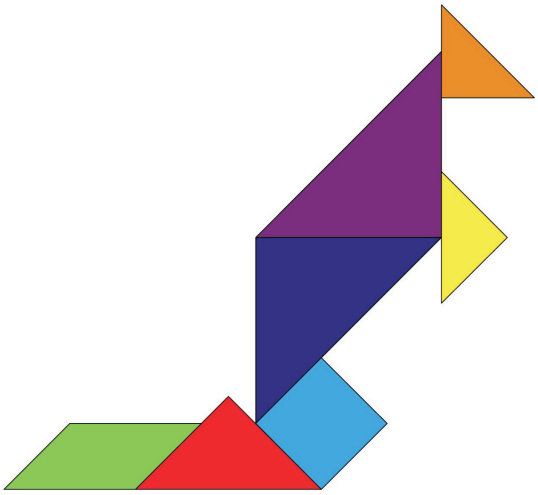

Megoldás

45.

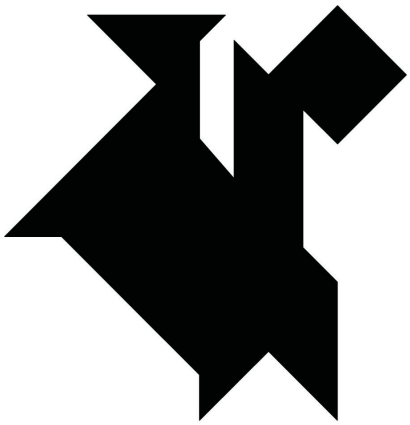

46.

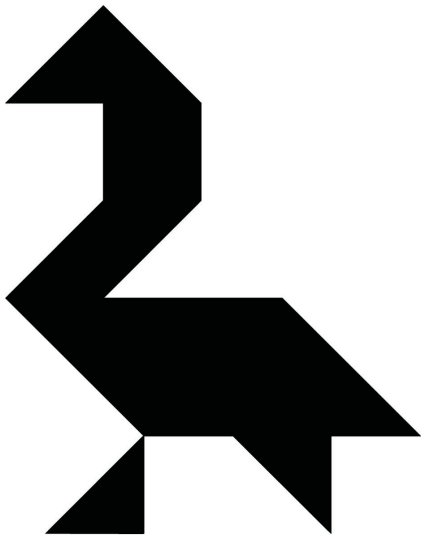

47.

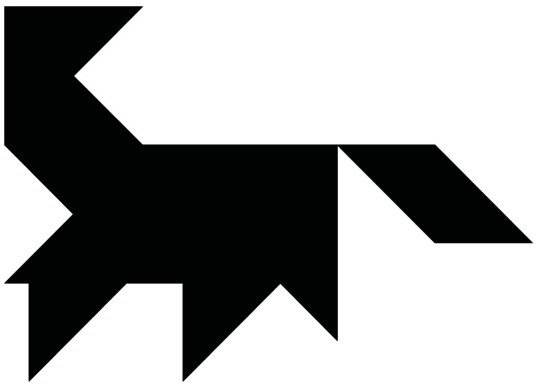

48.

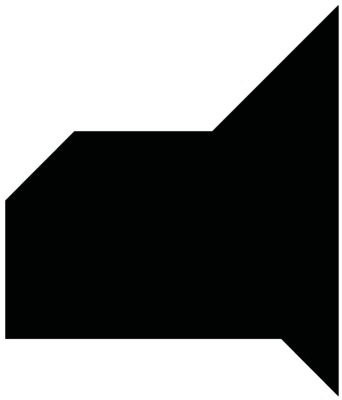

Hogyan építhetők fel a fönti ábrák a tangram játék elemeiből?

*a csillaggal jelölt ábrákhoz nem kell a készlet összes darabját felhasználni

45.

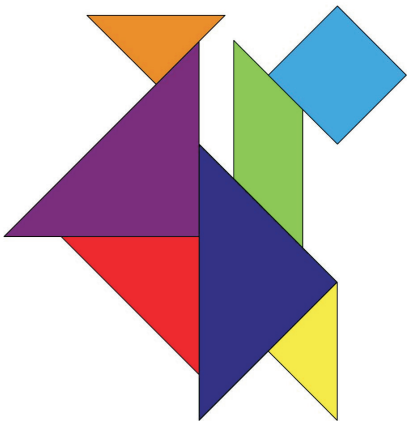

46.

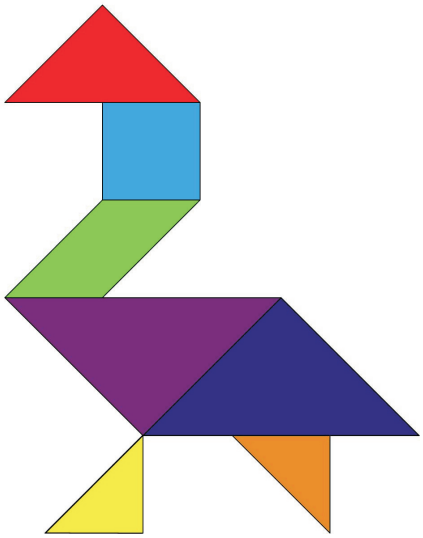

47.

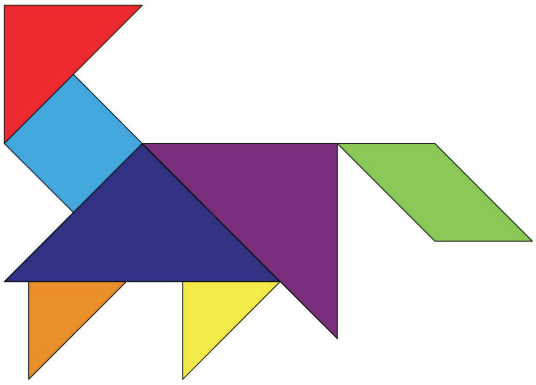

48.

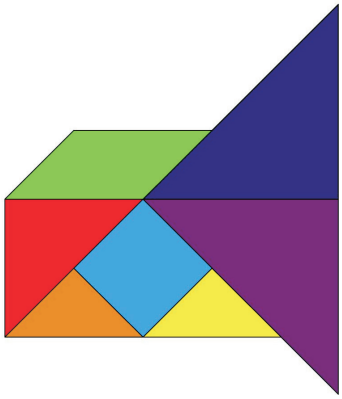

Megoldás

49.

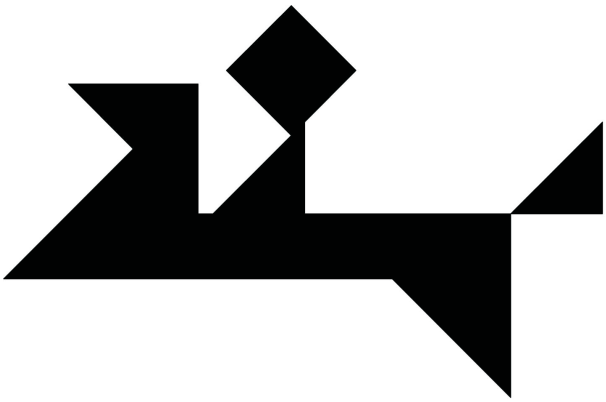

50.

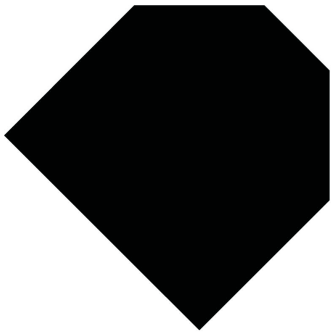

51.

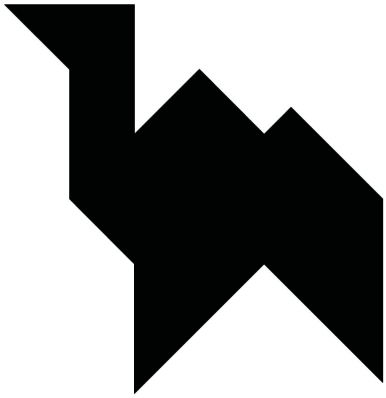

52.

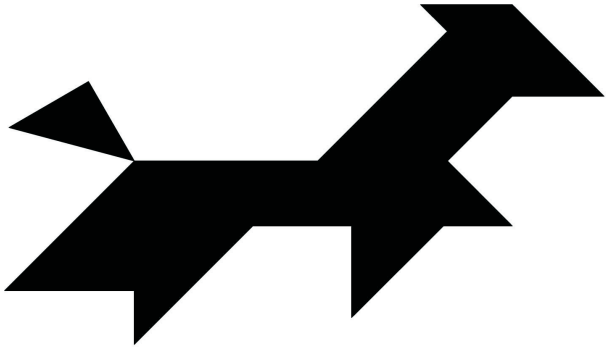

Hogyan építhetők fel a fönti ábrák a tangram játék elemeiből?

*a csillaggal jelölt ábrákhoz nem kell a készlet összes darabját felhasználni

49.

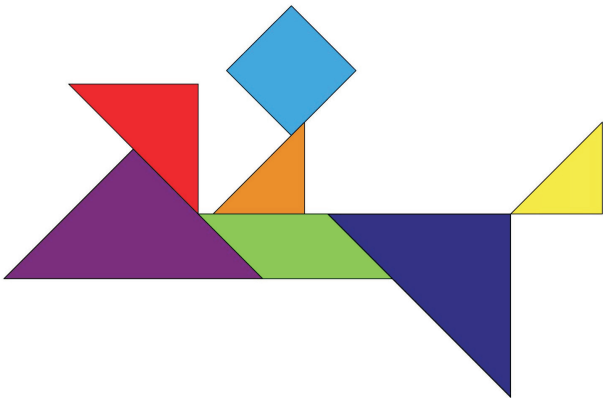

50.

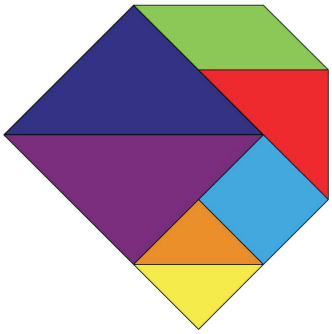

51.

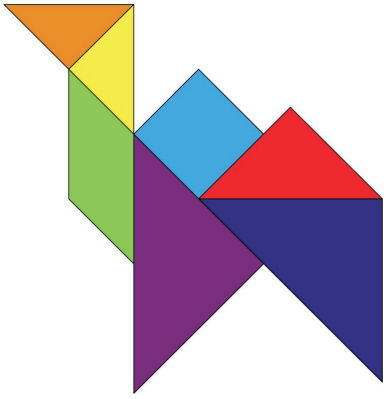

52.

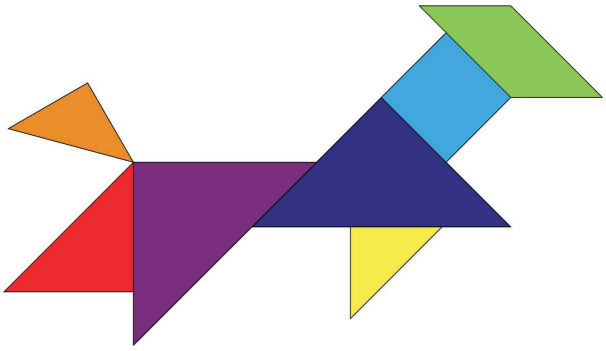

Megoldás

53.

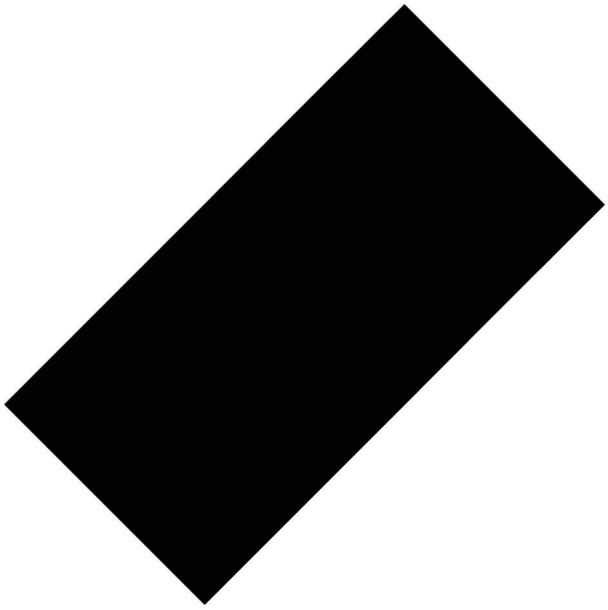

54.

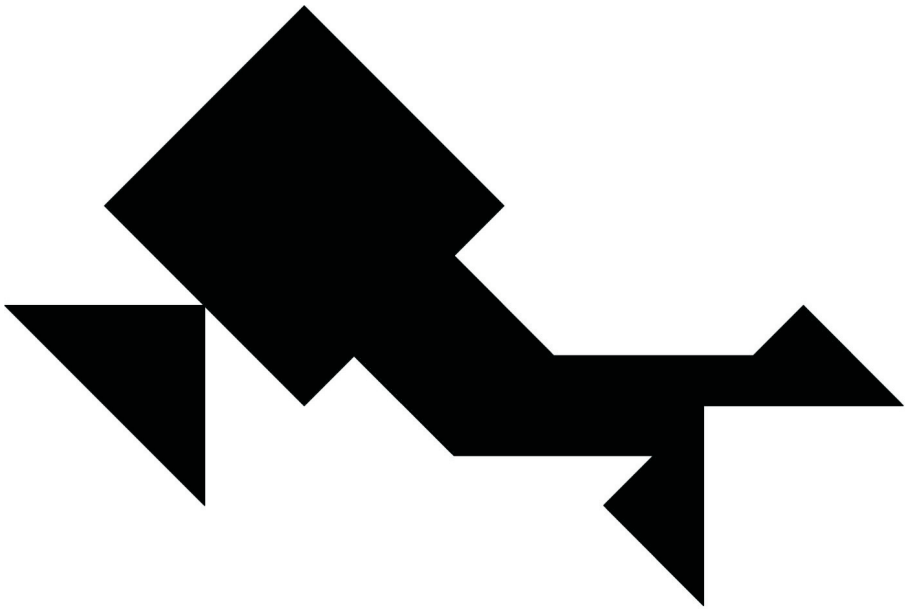

Hogyan építhetők fel a fönti ábrák a tangram játék elemeiből?

*a csillaggal jelölt ábrákhoz nem kell a készlet összes darabját felhasználni

53.

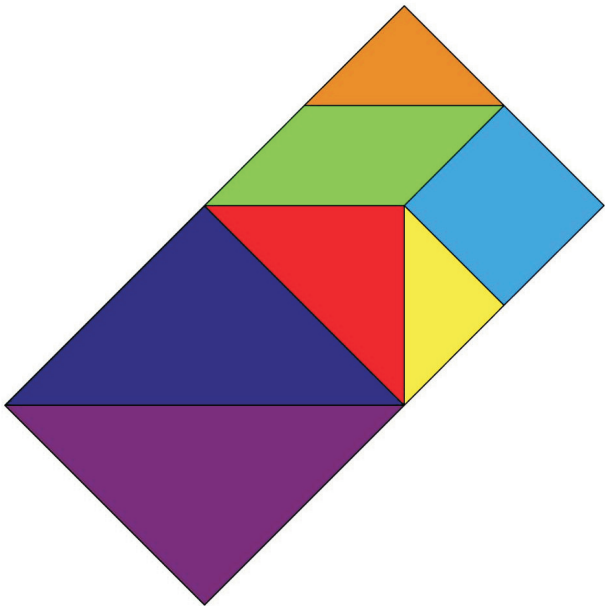

54.

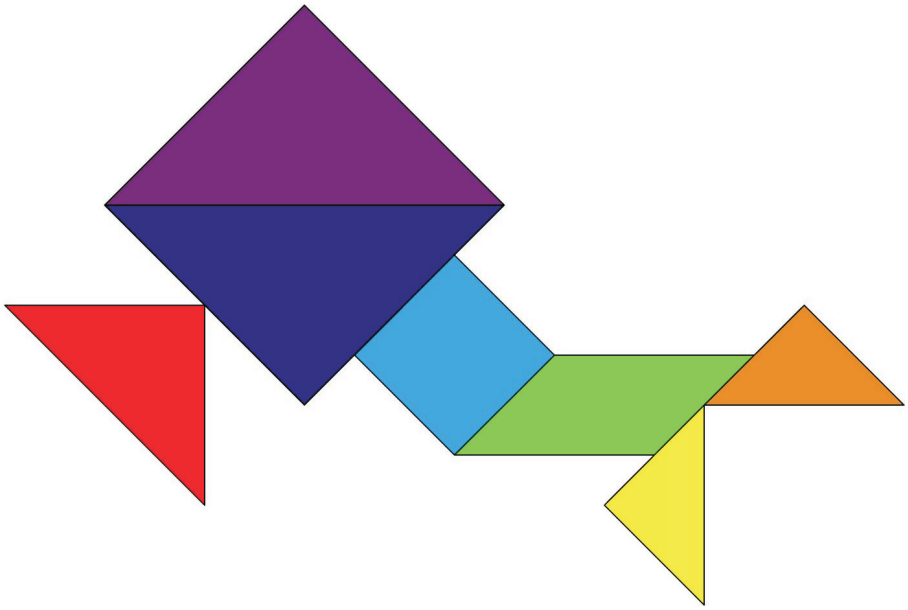

Hogyan építhetők fel a fönti ábrák a tangram játék elemeiből?

*a csillaggal jelölt ábrákhoz nem kell a készlet összes darabját felhasználni